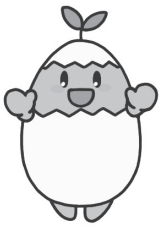

さんすう ねんおし プリント

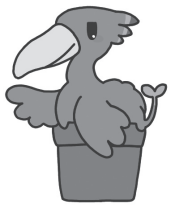

組	番	名前

14 面積（長方形と正方形の面積）

1

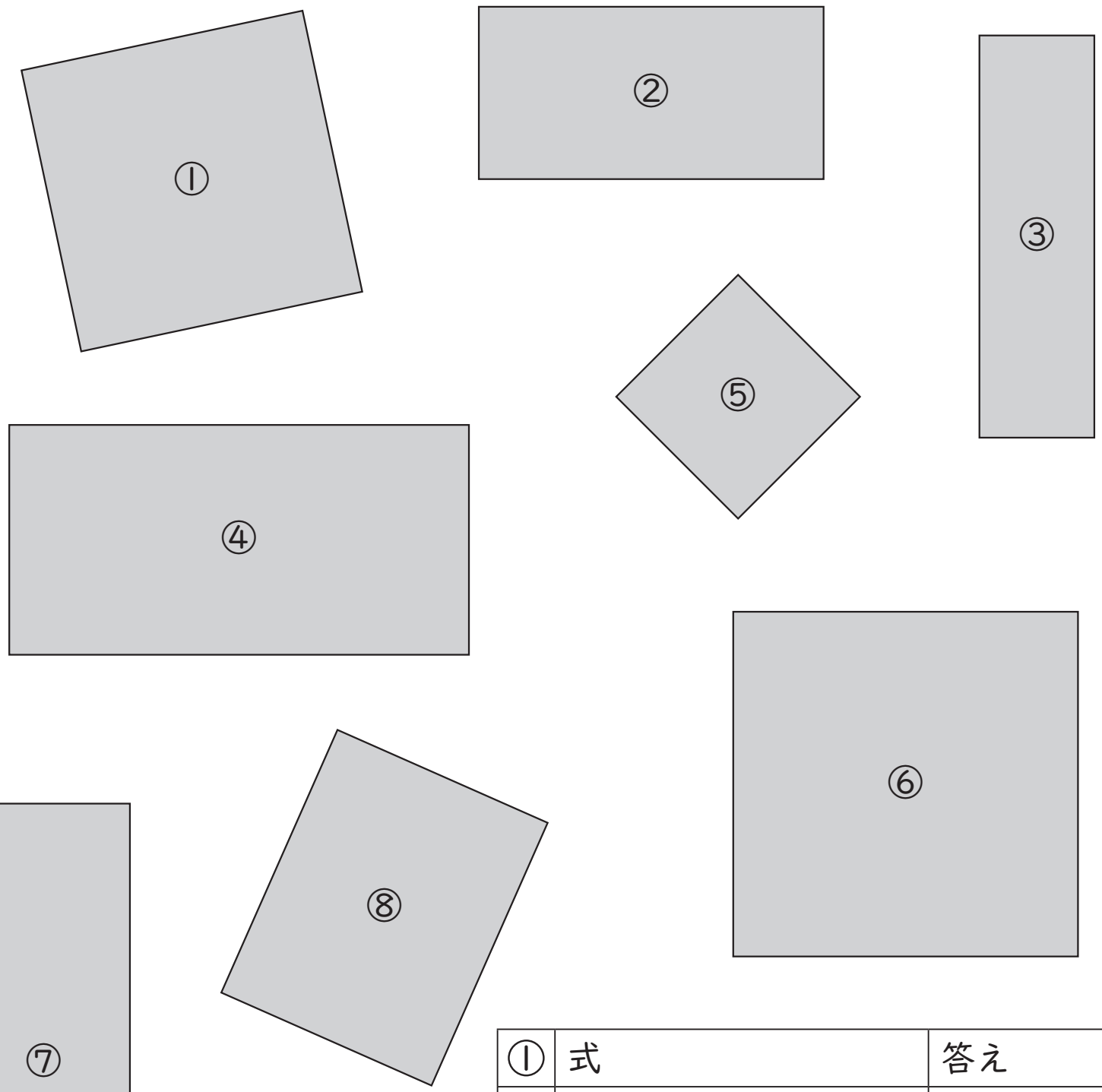

次の長方形や正方形の面積を，辺の長さをはかって求めましょう。

①	式	答え
②	式	答え
③	式	答え
④	式	答え
⑤	式	答え
⑥	式	答え
⑦	式	答え
⑧	式	答え

ひとつだけ　ぬりましょう。

やさしかった　ふつう　むずかしかった