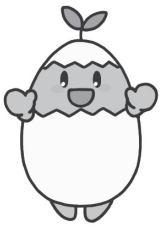

さんすう ねんおし プリント

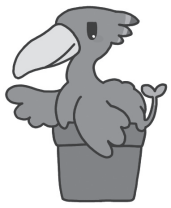

組	番	名前

7 円と球（円）

1

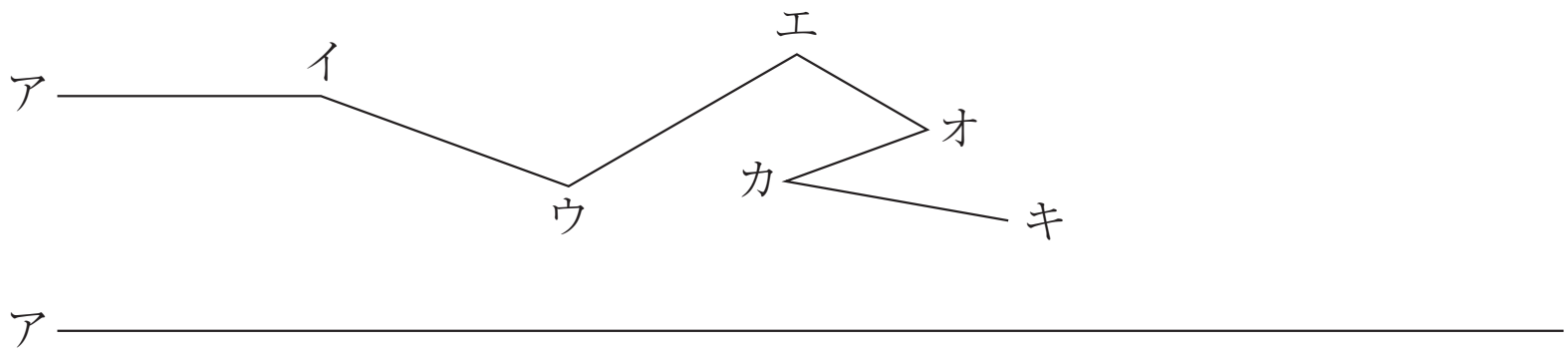

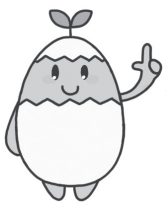

コンパスで，次のおれた線を，まっすぐにのばしてみましょう。

アイの長さにコンパスを広げ，下の直線に引っこします。
次に，イウの長さにコンパスを広げ，アイのつづきに長さを引っこします。
同じようにウエ，エオ，オカ，カキの長さを引っこしします。

2

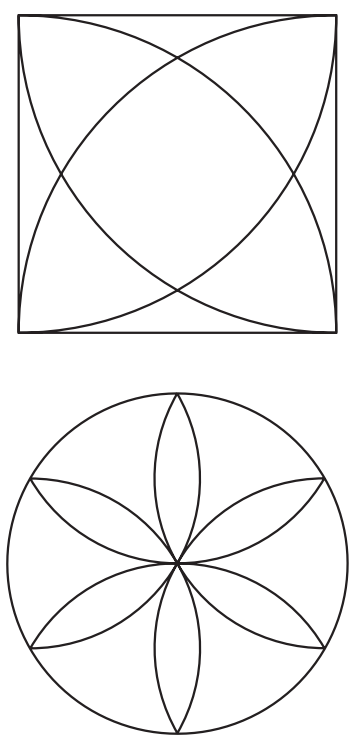

円を使ったもようをかいて，コンパスの使い方になれましょう。

（見本）

ひとつだけ　ぬりましょう。

やさしかった　ふつう　むずかしかった