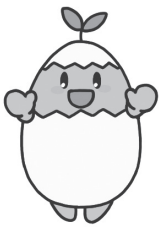

さんすう ねんおし プリント

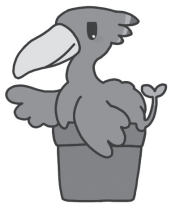

7 10より おおきい かずを かぞえよう①
1年9月（p.74～78）

くみ	ばん	なまえ

7 10より おおきい かずを かぞえよう

1 いくつ あるでしょうか。

①

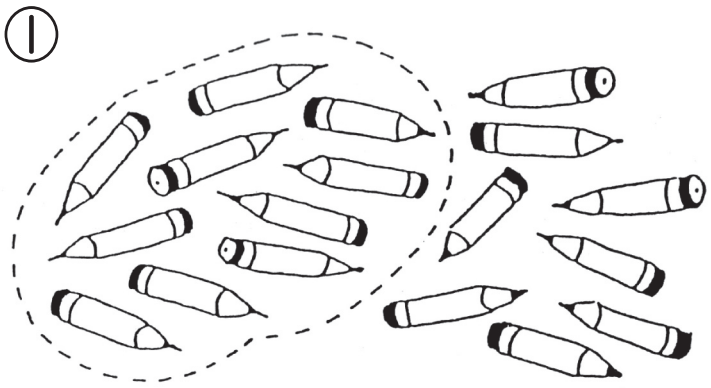

10ぽんと □ ぽんで □□ ぽん

まとまりの かず　ばらの かず

②

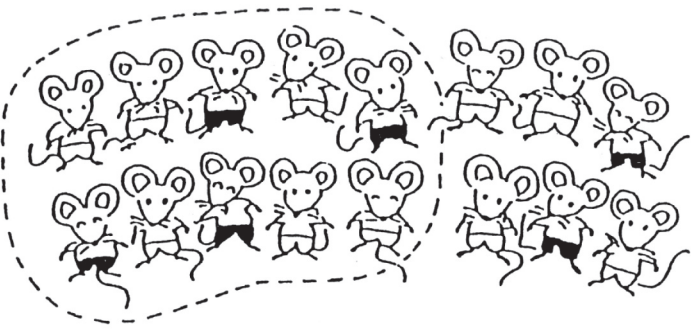

□ ぴきと □ ぴきで □□ ぴき

③

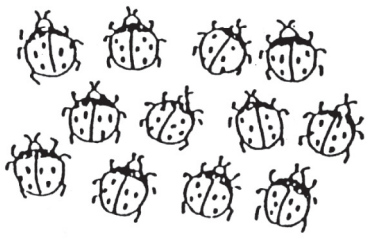

□□ ひき

④

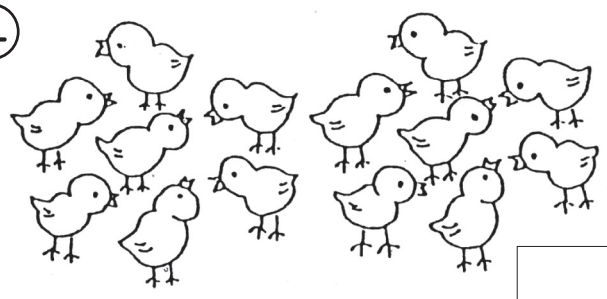

□□ わ

⑤

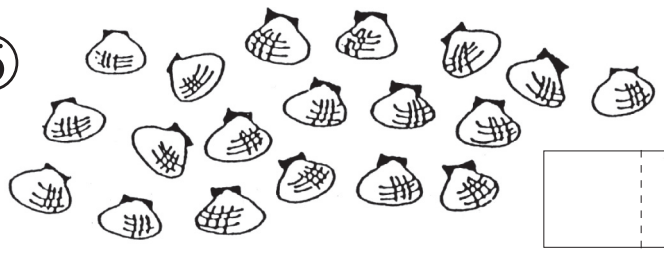

□□ こ

⑥

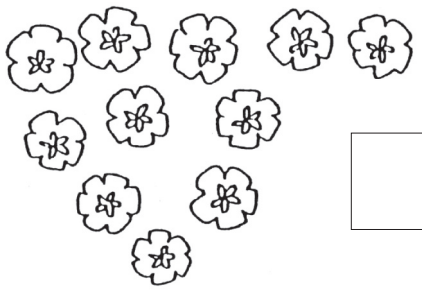

□□ こ

2

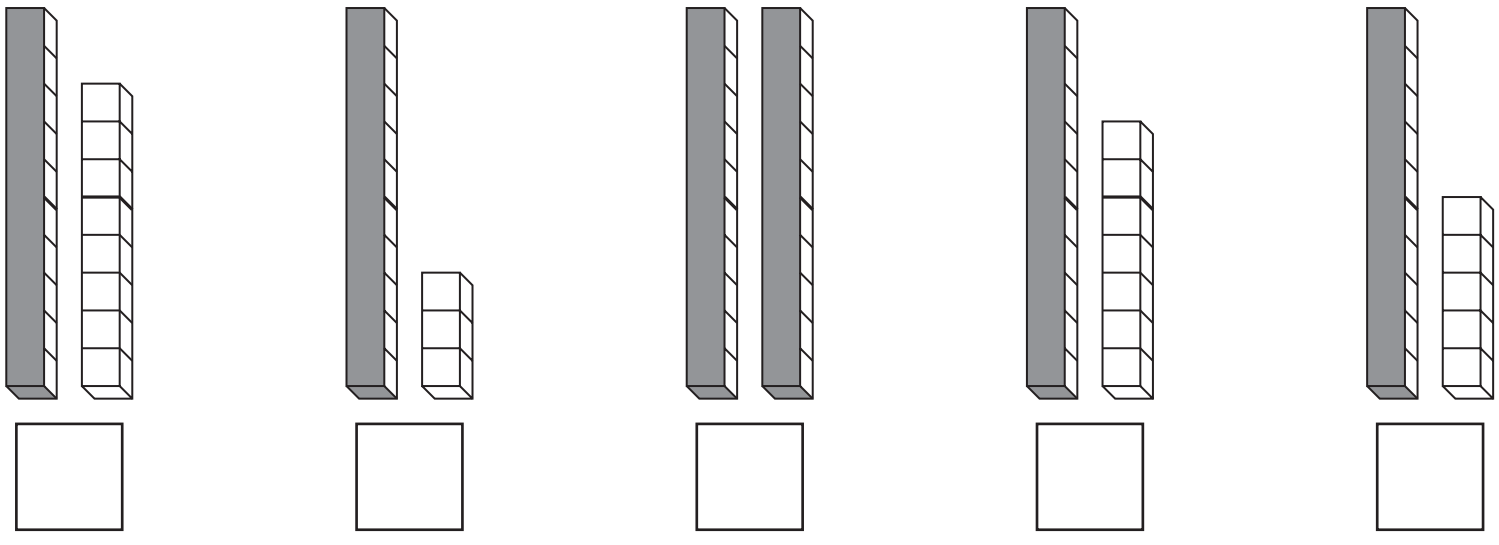

ぶろっくは いくつ ありますか。

（1はこと
ばら 8こ）

ひとつだけ ぬりましょう。

やさしかった　ふつう　むずかしかった