組	番	名前

❽ 長さ（1）（長さの くらべ方）

1 しおりを 作りました。よこの 長さを しらべましょう。

①

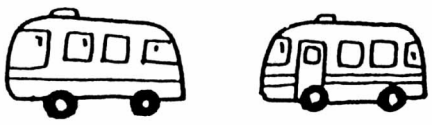

○

（　　）ます

切りぬいて 上の ます目の 紙に はり，長さを しらべましょう。

②

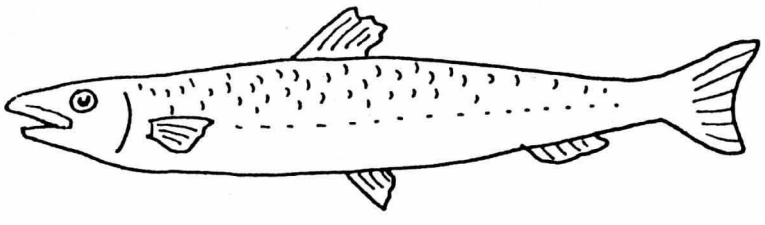

○

（　　）ます

③

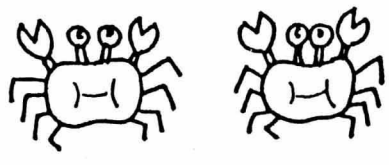

○

（　　）ます

④
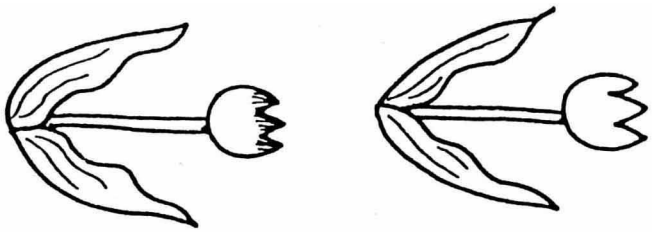
○
（　　）ます

⑤

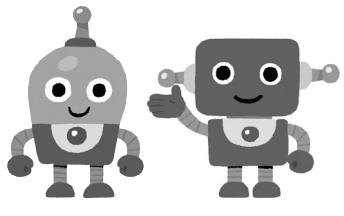

○

（　　）ます

それぞれの しおりの よこの 長さは何ます分の 長さですか。

ひとつだけ ぬりましょう。

やさしかった　ふつう　むずかしかった