組	番	名前

⑩ 三角形と　四角形（直角）

1

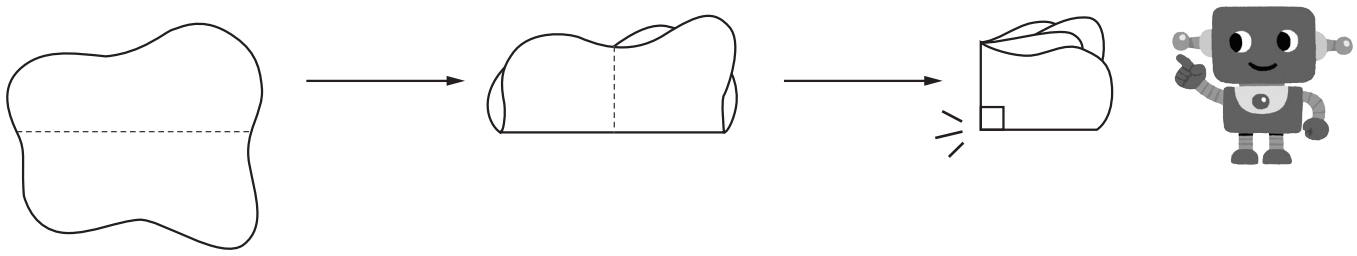

（　　）の　中に　ことばを　書きましょう。
　下の　図の　ように，紙を　4つに　おって　できた　かどの形を，（　　）と　いいます。

2

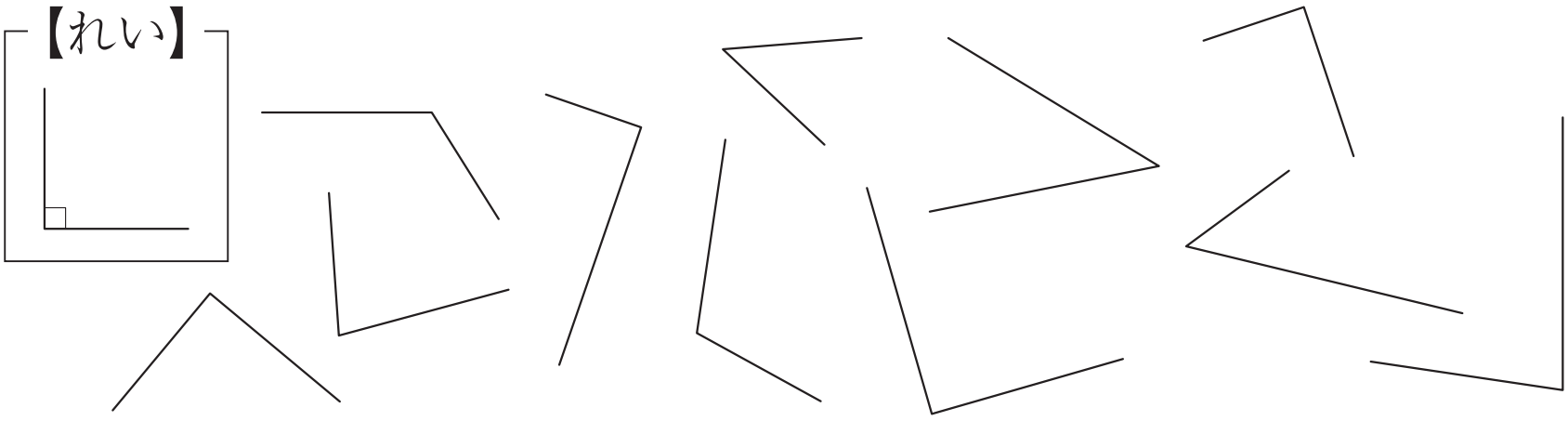

三角じょうぎを　つかって　直角を　さがして，れいの　ように　しるしを　つけましょう。

3

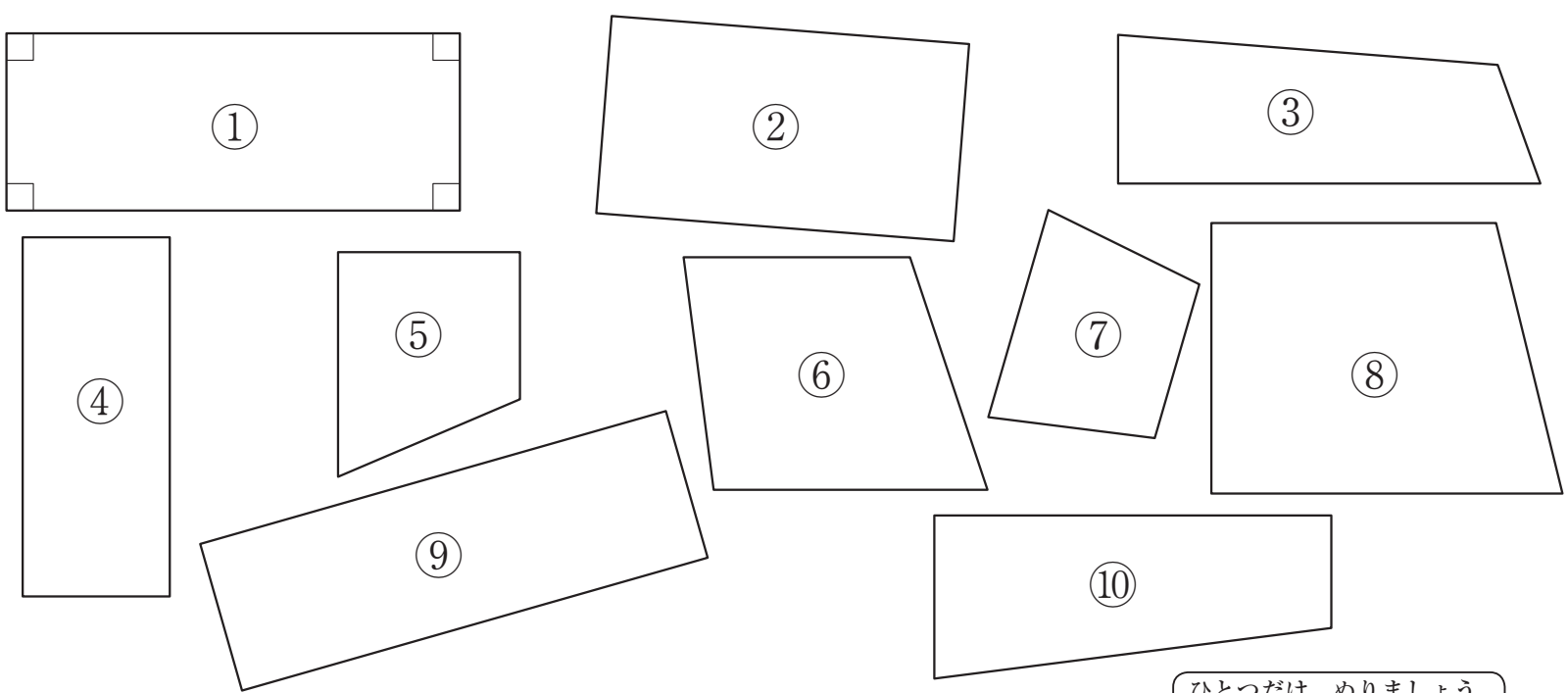

三角じょうぎを　つかって　直角を　さがして，①の　ように　しるしを　つけましょう。

ひとつだけ　ぬりましょう。

やさしかった　ふつう　むずかしかった